# REPÉRAGE DE CASES

## 1) Complète le tableau en indiquant la position des bateaux dans le quadrillage.

| | 1 | 2 | 3 | 4 | 5 |
|---|---|---|---|---|---|
| a | | | | | |
| b | | | | | |
| c | | | | | |
| d | | | | | |
| e | | | | | |

| | | | | |
|---|---|---|---|---|
| | | | | |
| (…,…) | (…,…) | (…,…) | (…,…) | (…,…) |

## 2) Place dans le quadrillage les vagues dont les positions sont écrites dans le tableau.

| | | | | |
|---|---|---|---|---|
| | | | | |
| (b , 3) | (e , 4) | (a , 2) | (c , 3) | (c ,1) |

**REPÉRAGE DE CASES**
**SOLUTION**

## 1) Complète le tableau en indiquant la position des bateaux dans le quadrillage.

| | 1 | 2 | 3 | 4 | 5 |
|---|---|---|---|---|---|
| a | | | | | |
| b | | | | | |
| c | | | | | |
| d | | | | | |
| e | | | | | |

| | | | | |
|---|---|---|---|---|
| | | | | |
| (a , 5) | (c , 4) | (b , 2) | (e , 3) | (d , 1) |

## 2) Place dans le quadrillage les vagues dont les positions sont écrites dans le tableau.

| | | | | |
|---|---|---|---|---|
| | | | | |
| (b , 3) | (e , 4) | (a , 2) | (c , 3) | (c ,1) |